Mgr. J. Zvolenský, Základná škola Skýcov
https://ucimsadoma.weblahko.sk/

Príklady na stavby z kociek – 4. časť

1.

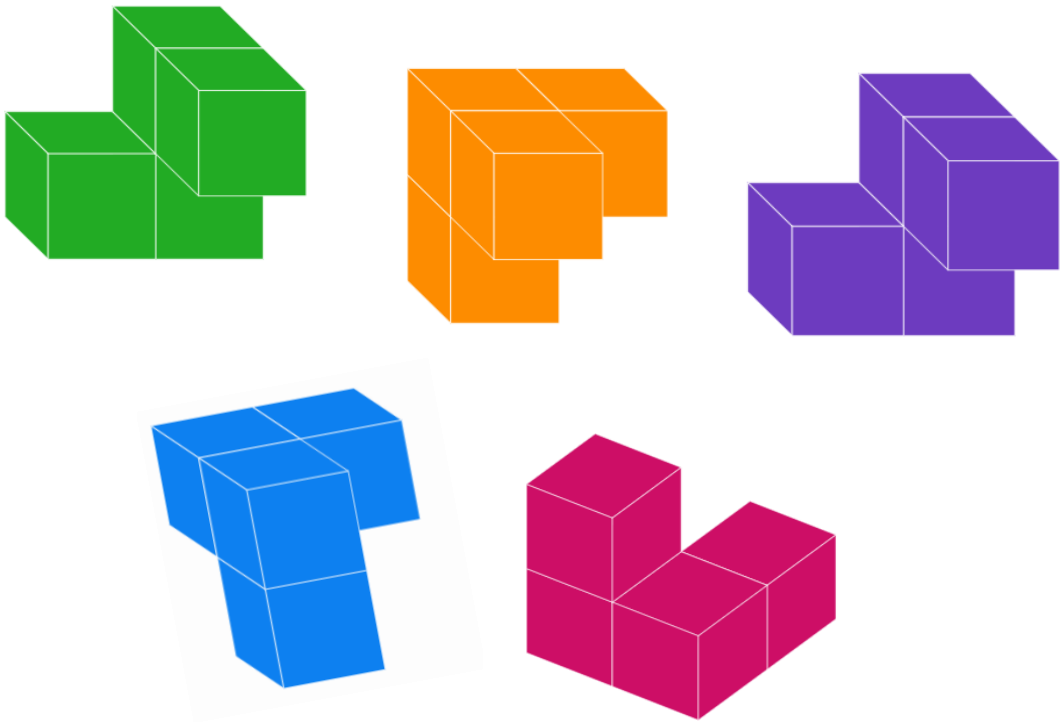

Z ktorých dvoch častí zložíš kocku 2 x 2 x 2 ?

2.

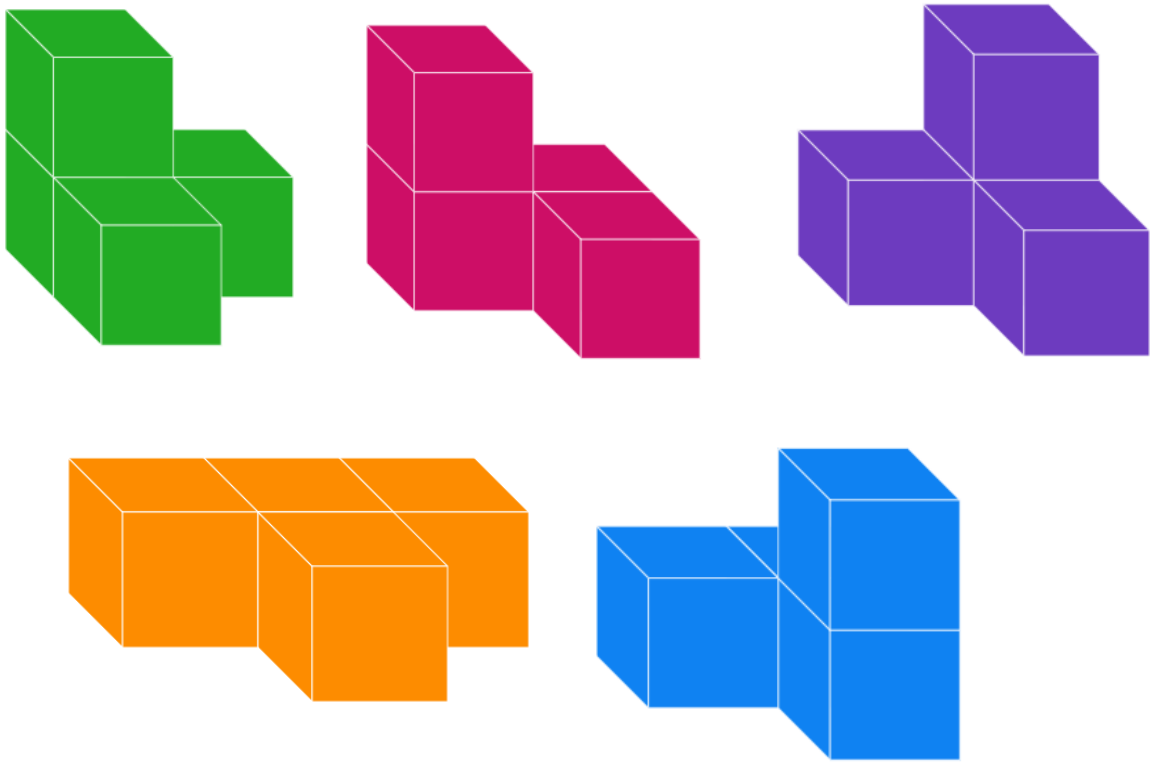

Z ktorých dvoch častí zložíš kocku 2 x 2 x 2 ?

3.

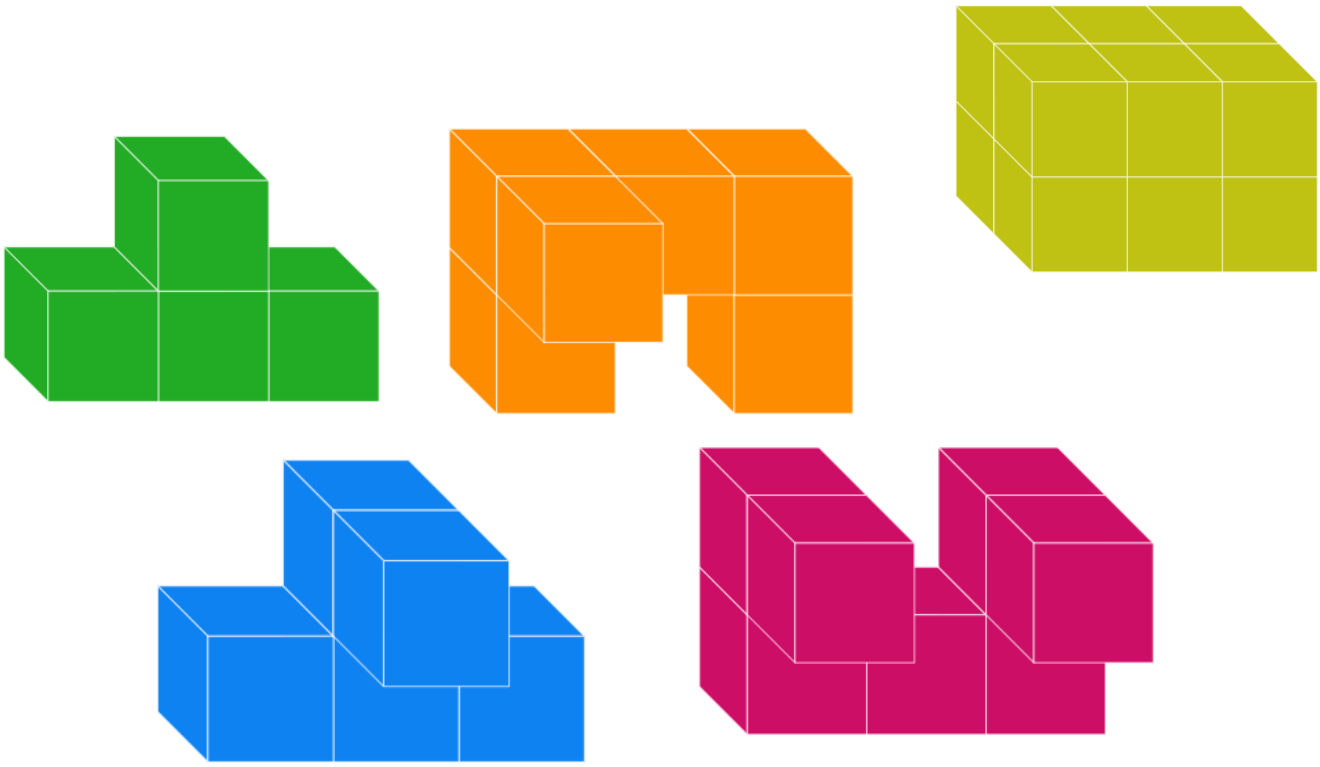

Z ktorých dvoch častí zložíš podobný kváder 3 x 2 x 2 ako na obrázku ?

4.

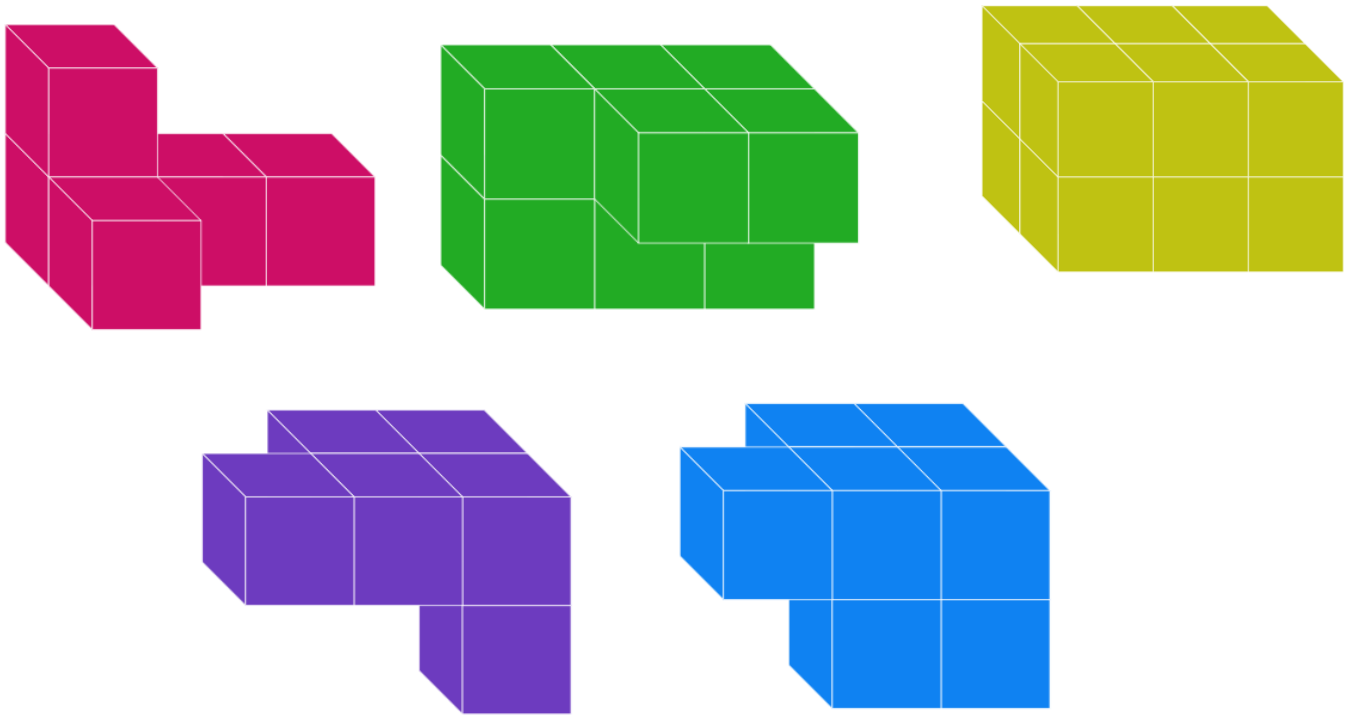

Z ktorých dvoch častí zložíš podobný kváder 3 x 2 x 2 ako na obrázku ?

5.

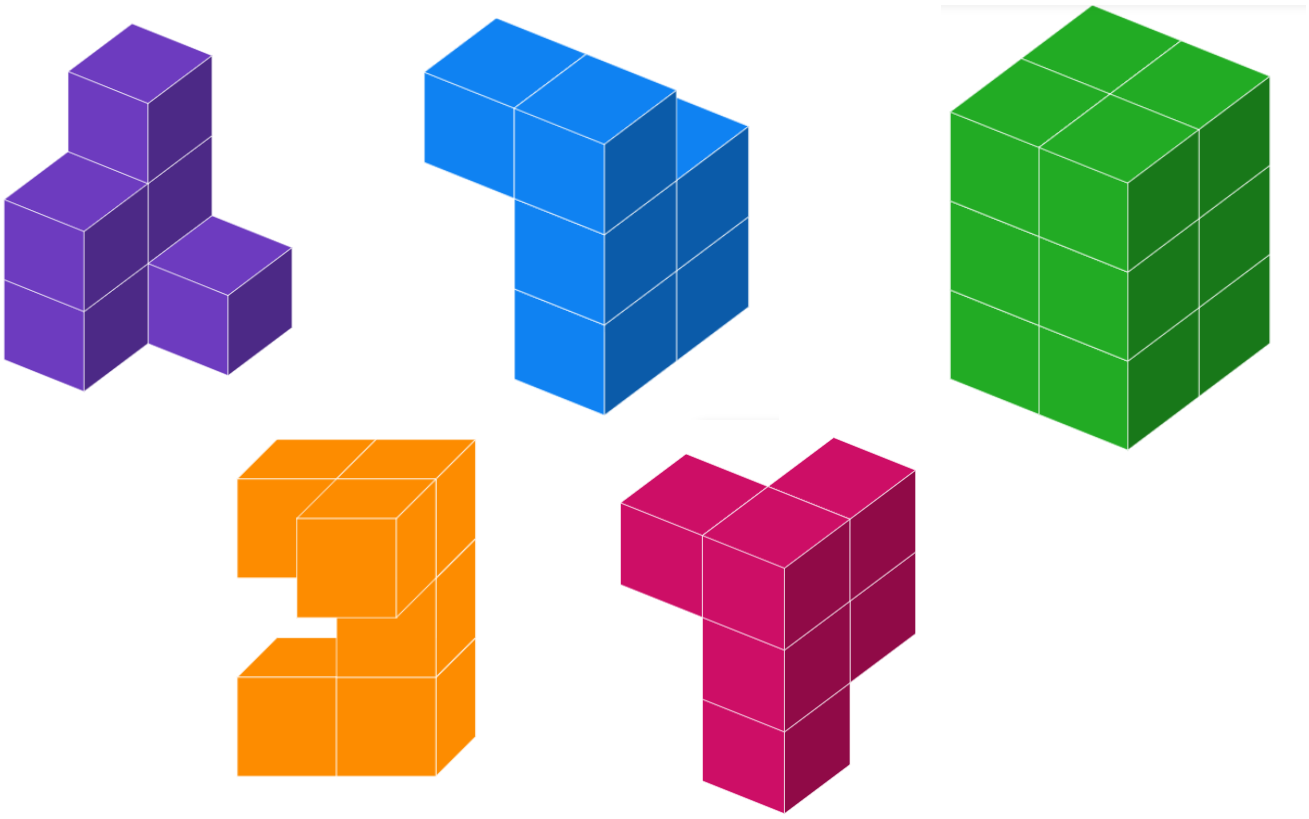

Z ktorých dvoch častí zložíš podobný kváder 2 x 2 x 3 ako na obrázku ?

6.

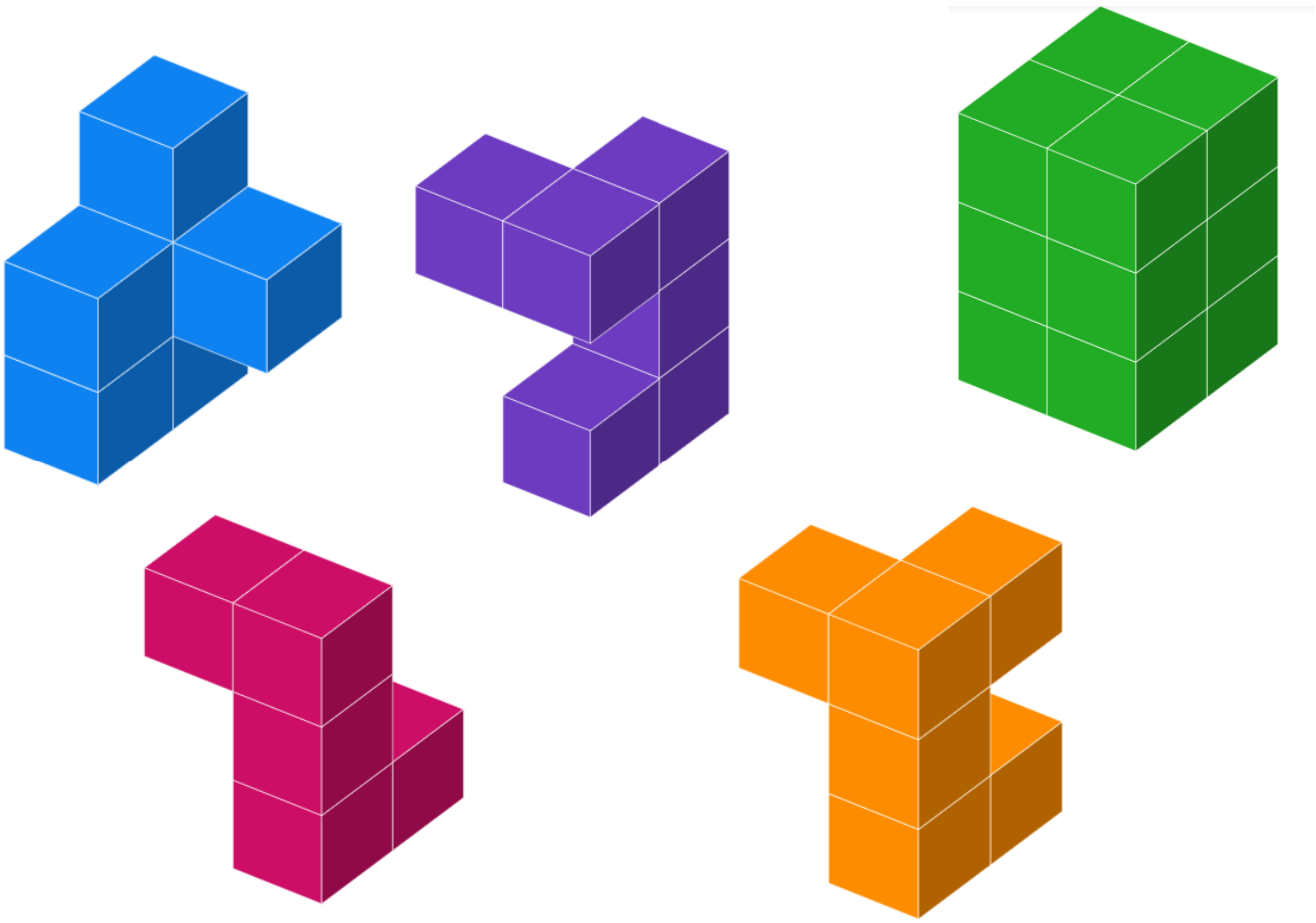

Z ktorých dvoch častí zložíš podobný kváder 2 x 2 x 3 ako na obrázku ?

7.

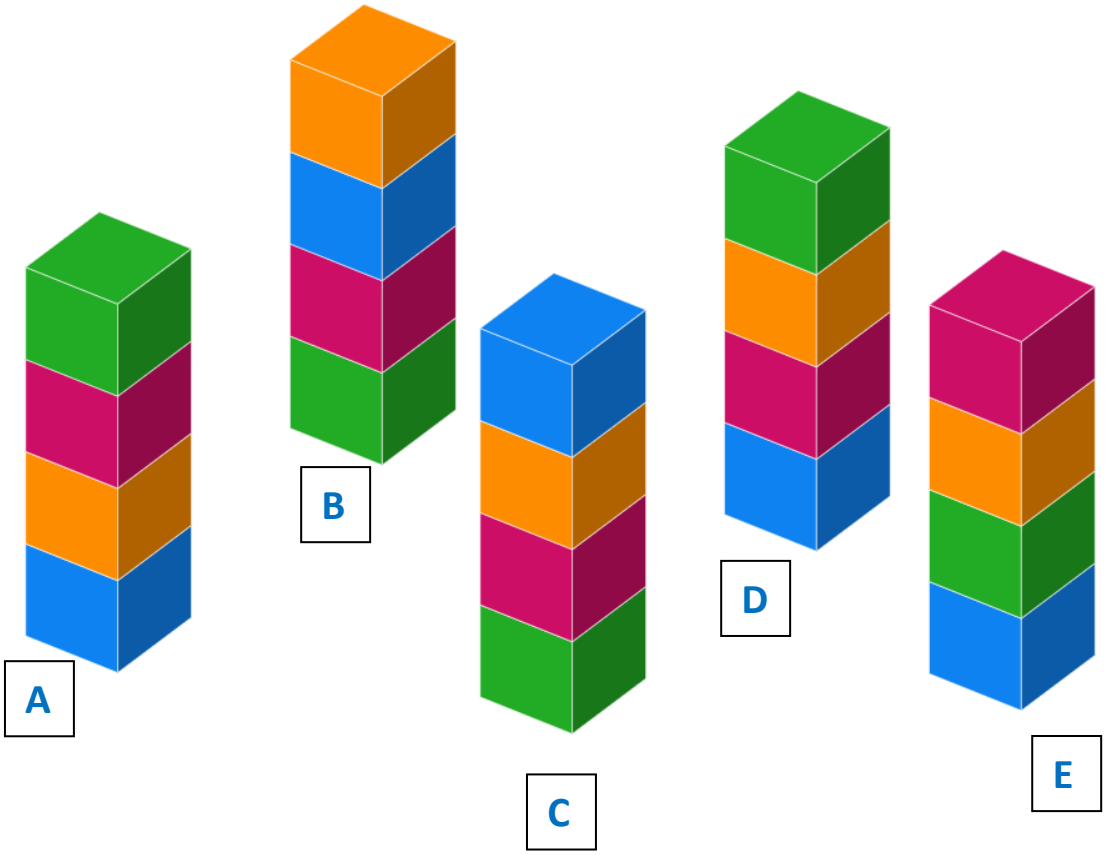

Z kociek som si postavil rovnako veľké veže. Ktoré dve majú rovnaké poradie farieb ? (POZOR ! Veže môžeš aj otáčať ☺)

8.

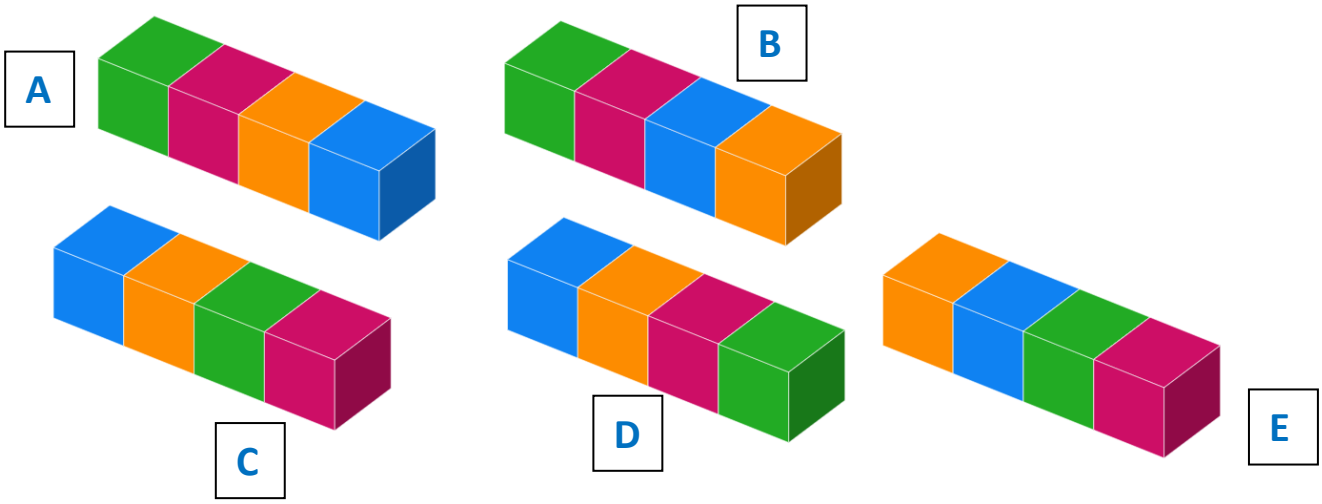

Z kociek som si postavil rovnako dlhé hadíky. Ktoré dva majú rovnaké poradie farieb ? (POZOR ! Hadíky môžeš aj otáčať ☺)

9.

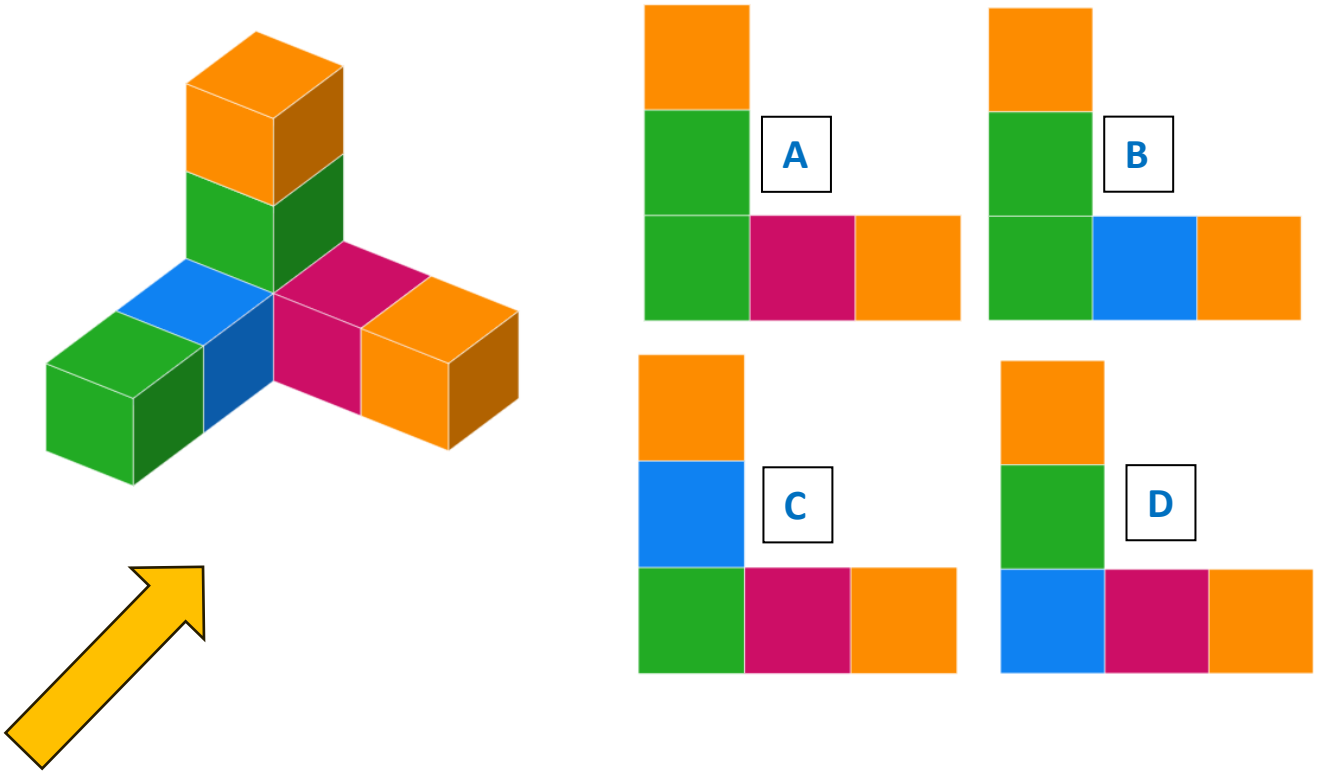

Na obrázku vidíš postavenú stavbu z farebných kociek. Ktorý obrázok je zakreslením stavby v smere šípky ?

10.

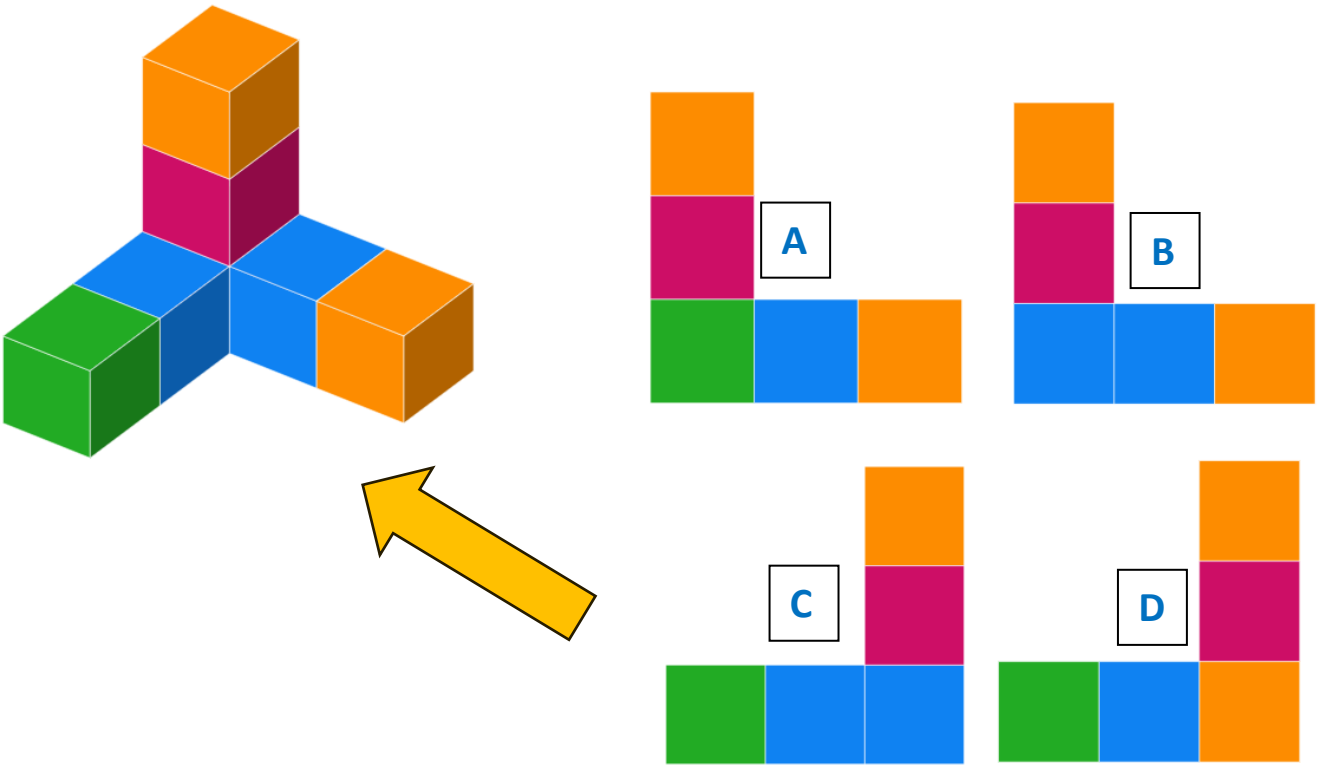

Na obrázku vidíš postavenú stavbu z farebných kociek. Ktorý obrázok je zakreslením stavby v smere šípky ?

Riešenie

1. Fialová a zelená ale aj červená a modrá
2. Zelená a fialová
3. Červená a modrá
4. Červená a modrá
5. Fialová a červená
6. Modrá a oranžová
7. A, C
8. A,D
9. A
10. D